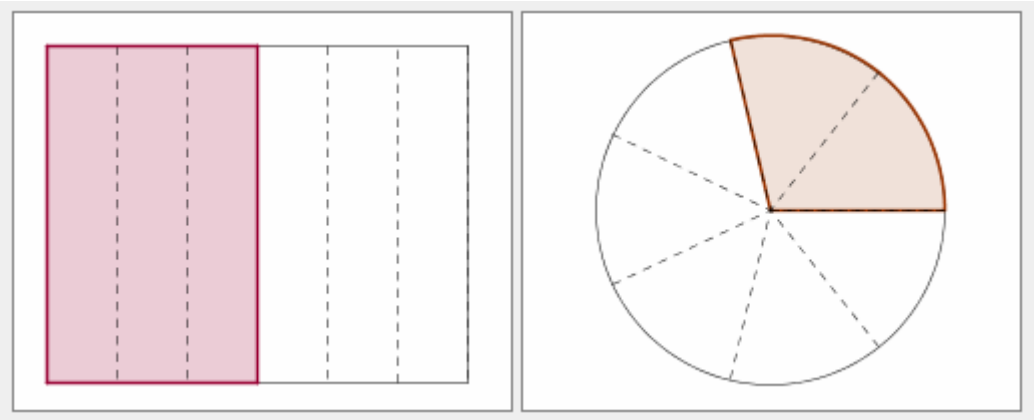

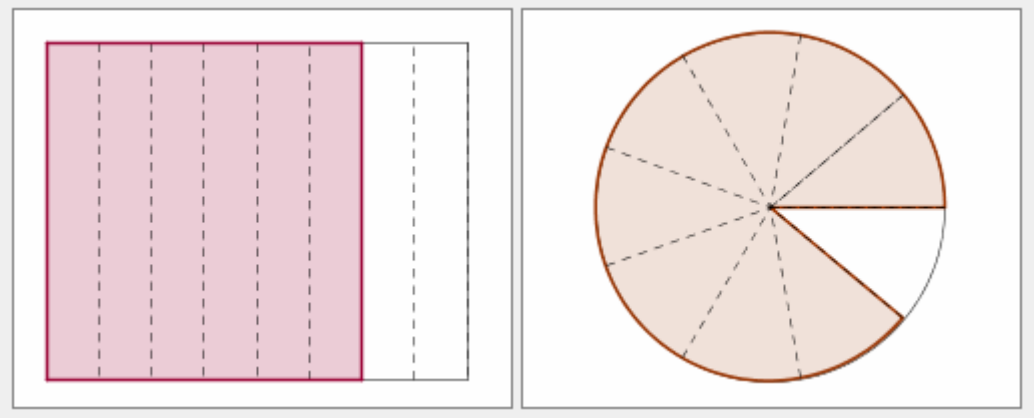

Gib die Bruchteile an:

Zeichne die Bruchteile eines Ganzen:

$\frac{2}{5}$

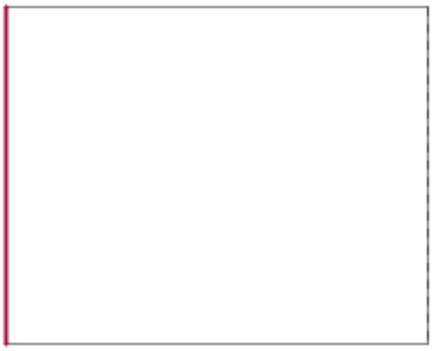

$\frac{5}{8}$

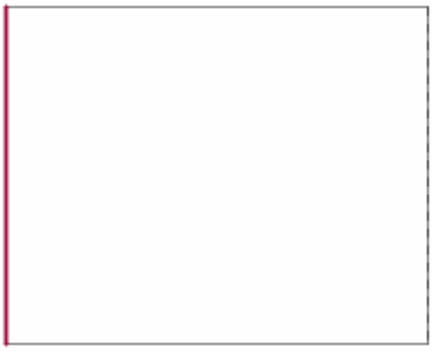

Bestimme das Ganze:

$\frac{5}{12}$ von m sind 40 m

$\frac{14}{15}$ von €sind 126 €

$\frac{4}{11}$ von kg sind 44 kg

$\frac{4}{13}$ von m^2 sind 32 m^2